Beispiel

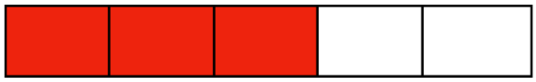

$\frac{3}{5}$ 60 %

100 : 5 = 20
20 · 3 = 60

Aufgabe 1:
Wie viele Kästchen sind rot?
Fülle die Tabelle aus.

		Bruch	Prozent
a)	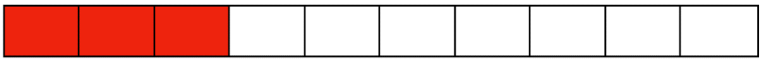	$\frac{3}{10}$	____ %
b)	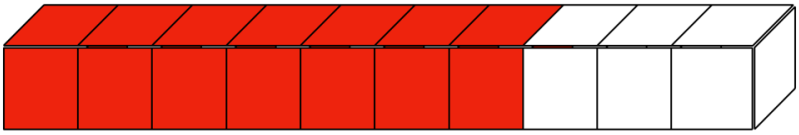		
c)	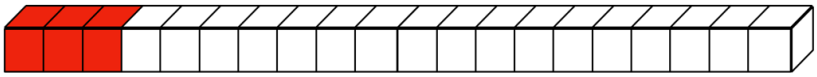		
d)	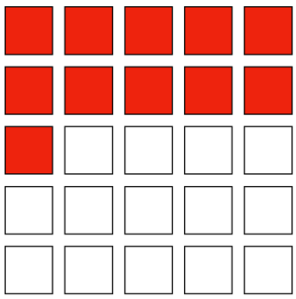		
e)	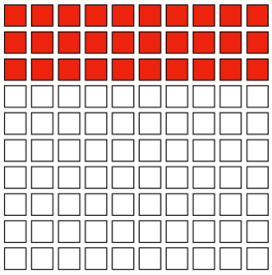		

CC BY SA

Aufgabe 2:
Wie viele Felder sind rot?
Fülle die Tabelle aus.

		Bruch	Prozent
a)	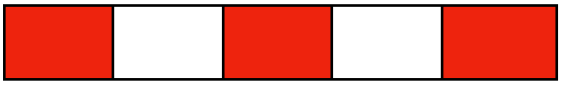		
b)	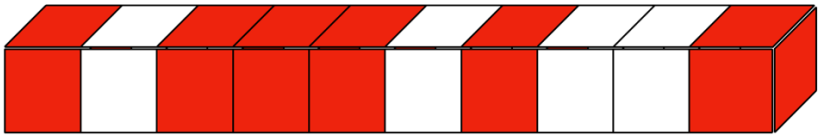		
c)	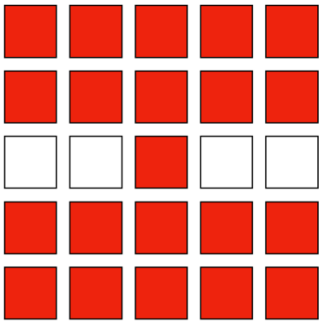		
d)	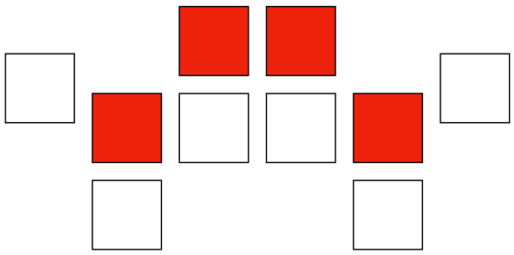		
e)	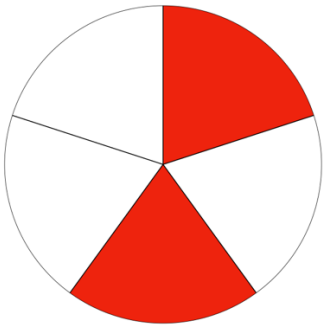		

CC BY SA